Bouw dit blokkenbouwsel en teken de zijaanzichten.

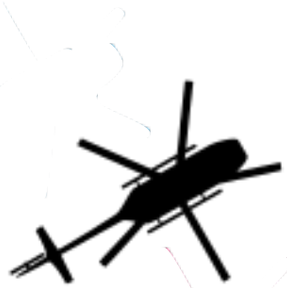

Je ziet het bouwsel in bovenaanzicht. De getallen geven het aantal verdiepingen aan.

Uitdaging! Kan je het ook zonder eerst te bouwen?

Foto 3

Foto 4

1	1	
1	1	
2	4	1
	3	

Foto 2

Foto 1

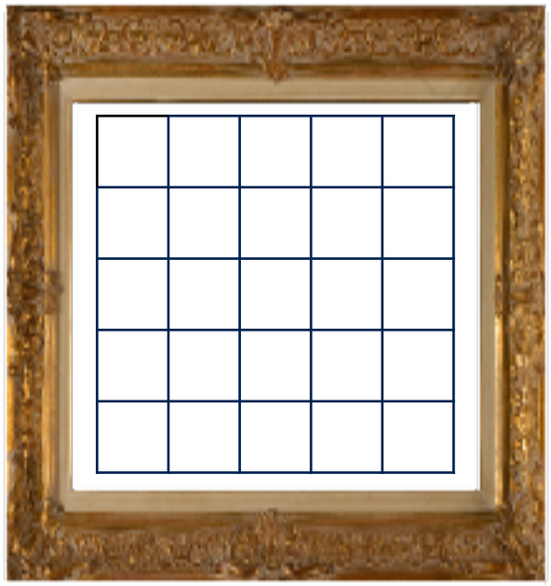

Foto 1

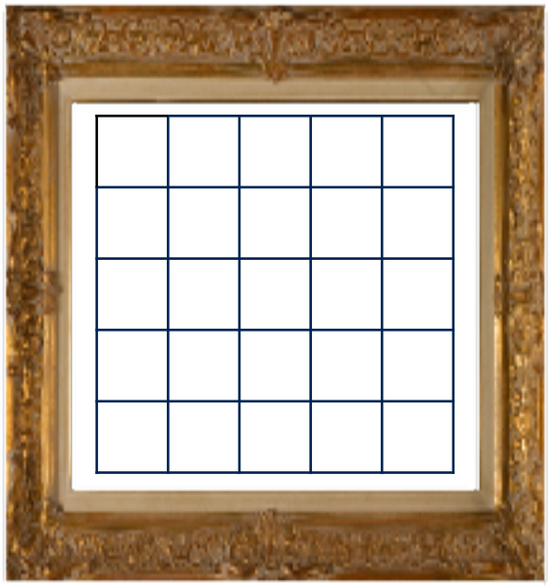

Foto 2

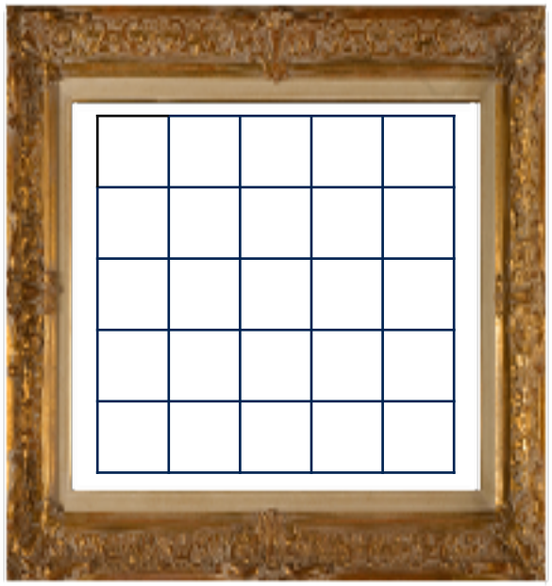

Foto 3

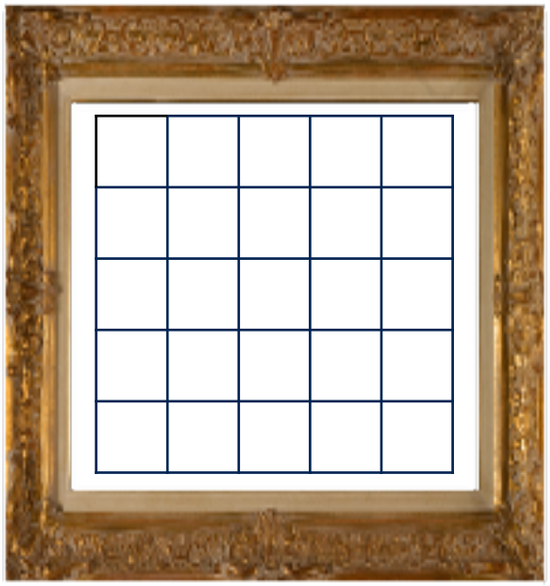

Foto 4

© Stefaan D'Hondt PBD-GO!

Bouw dit blokkenbouwsel en teken de zijaanzichten.

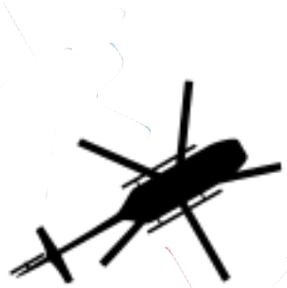

Je ziet het bouwsel in bovenaanzicht. De getallen geven het aantal verdiepingen aan.

Uitdaging! Kan je het ook zonder eerst te bouwen?

Foto 3

Foto 4

1	1	
1	1	
2	2	2
	3	

Foto 2

Foto 1

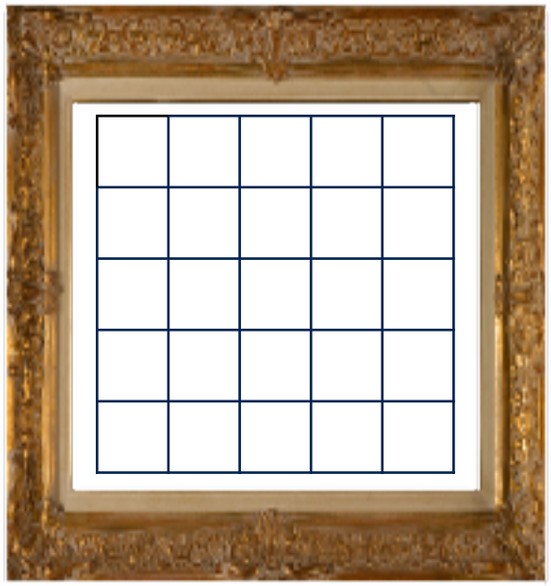

Foto 1

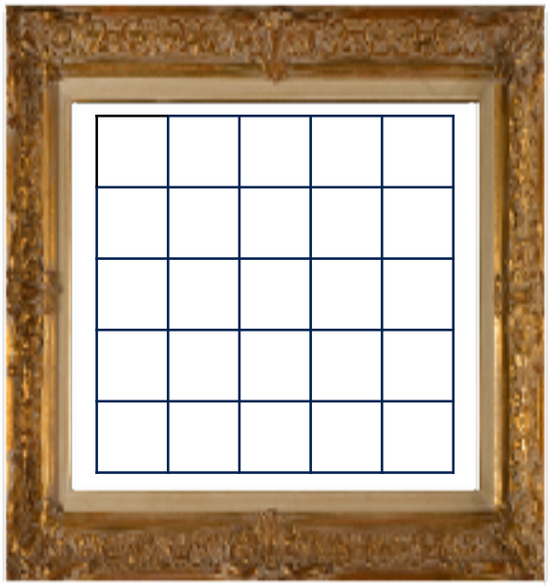

Foto 2

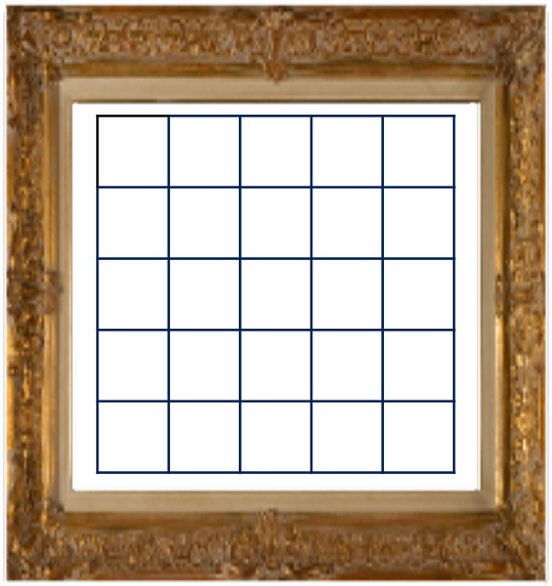

Foto 3

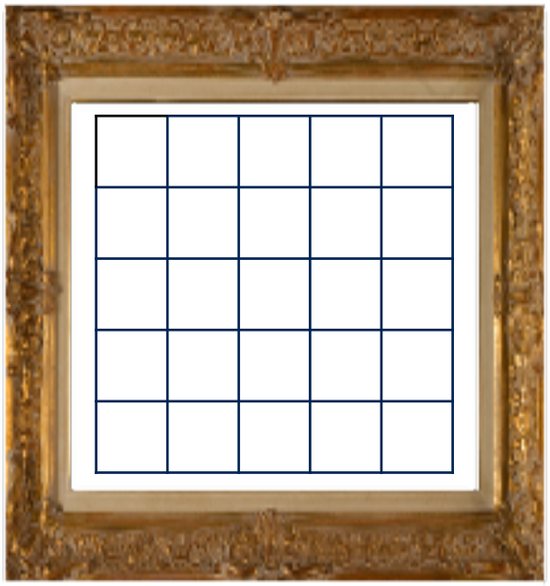

Foto 4

© Stefaan D'Hondt PBD-GO!

Bouw dit blokkenbouwsel en teken de zijaanzichten.

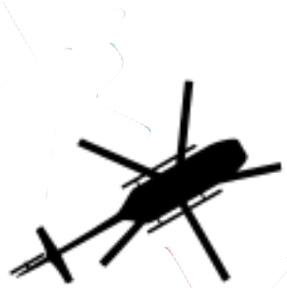

Je ziet het bouwsel in bovenaanzicht. De getallen geven het aantal verdiepingen aan.

Uitdaging! Kan je het ook zonder eerst te bouwen?

Foto 3

Foto 4

	1	
	1	
1	2	1
	1	

Foto 2

Foto 1

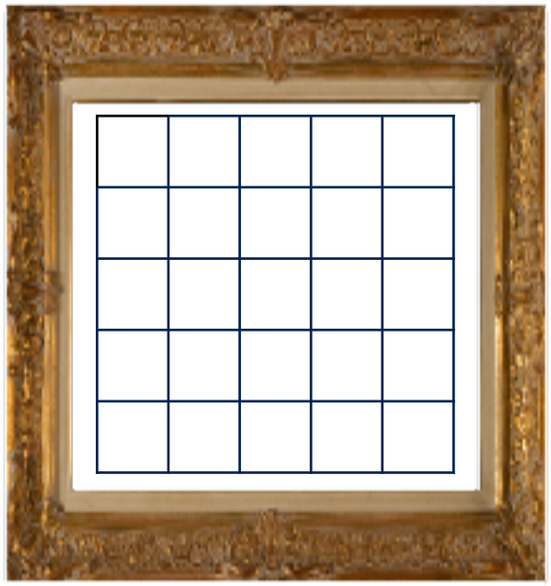

Foto 1

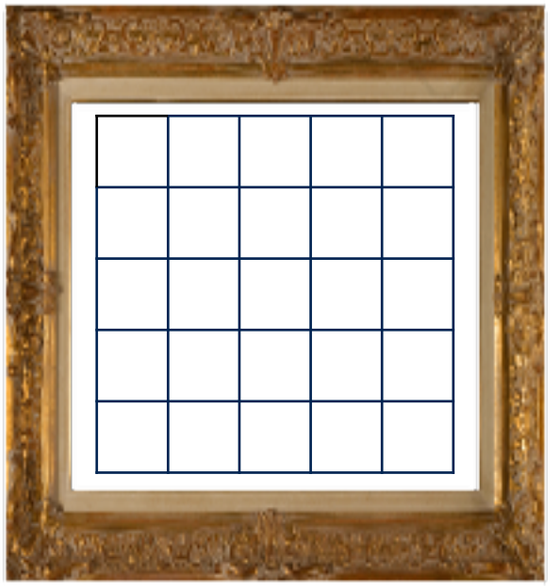

Foto 2

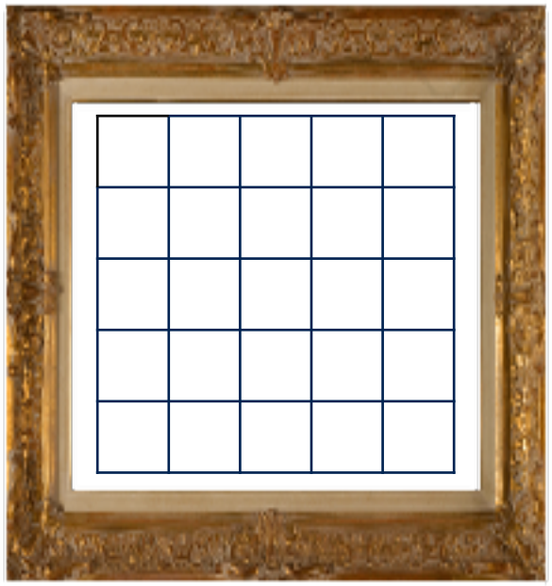

Foto 3

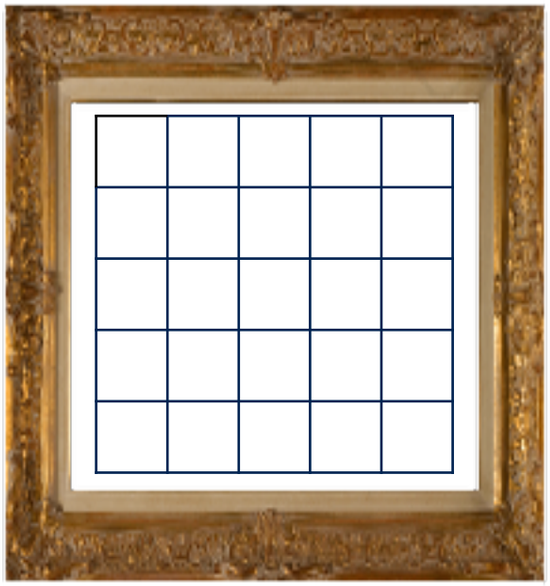

Foto 4

© Stefaan D'Hondt PBD-GO!

Bouw dit blokkenbouwsel en teken de zijaanzichten.

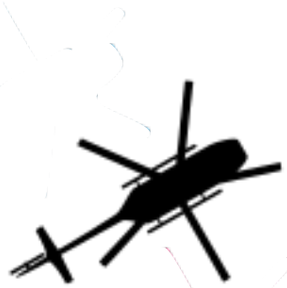

Je ziet het bouwsel in bovenaanzicht. De getallen geven het aantal verdiepingen aan.

Uitdaging! Kan je het ook zonder eerst te bouwen?

Foto 3

Foto 4

	4	
	3	
1	2	1
1	1	1

Foto 2

Foto 1

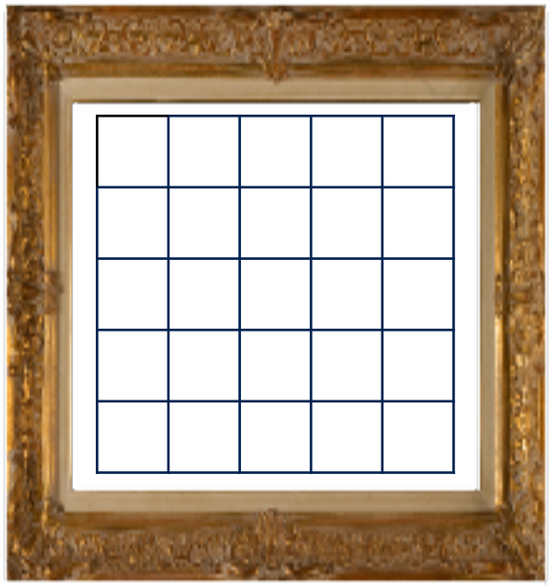

Foto 1

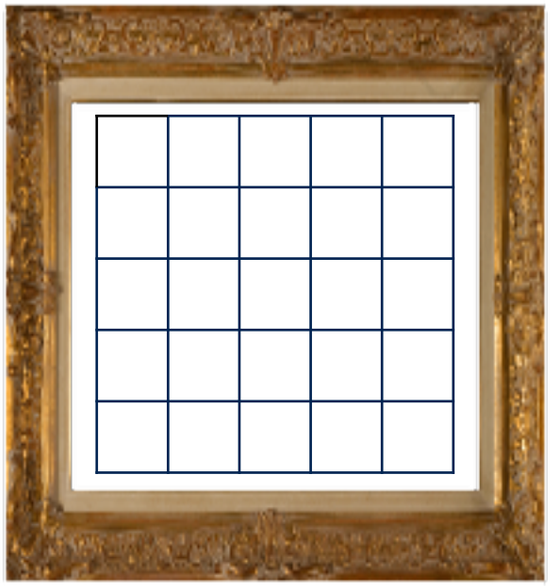

Foto 2

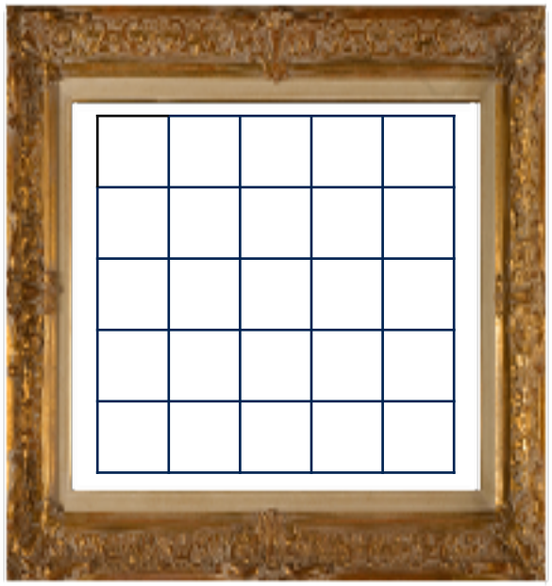

Foto 3

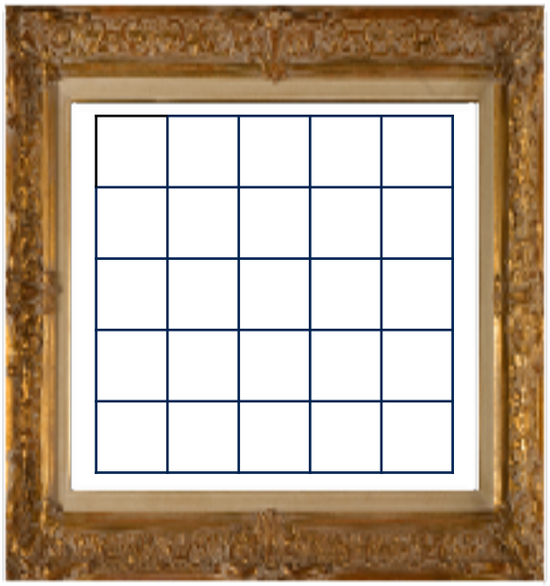

Foto 4

© Stefaan D'Hondt PBD-GO!

Bouw dit blokkenbouwsel en teken de zijaanzichten.

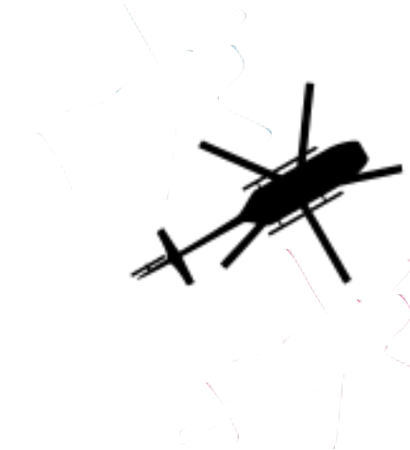

Je ziet het bouwsel in bovenaanzicht. De getallen geven het aantal verdiepingen aan.

Uitdaging! Kan je het ook zonder eerst te bouwen?

Foto 3

Foto 4

1	2	
1	4	
1	2	1
1	1	1

Foto 2

Foto 1

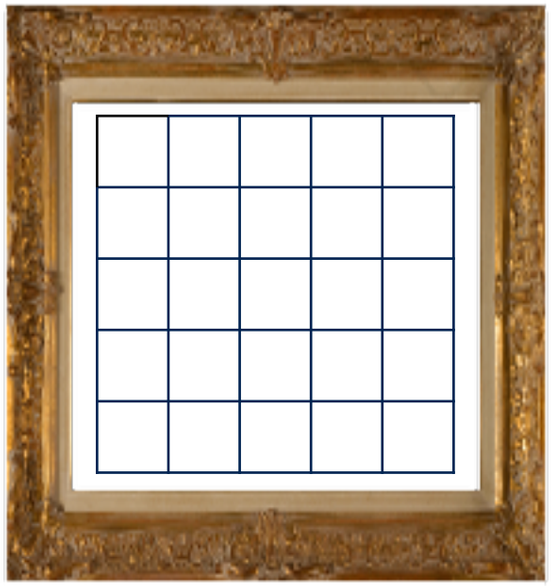

Foto 1

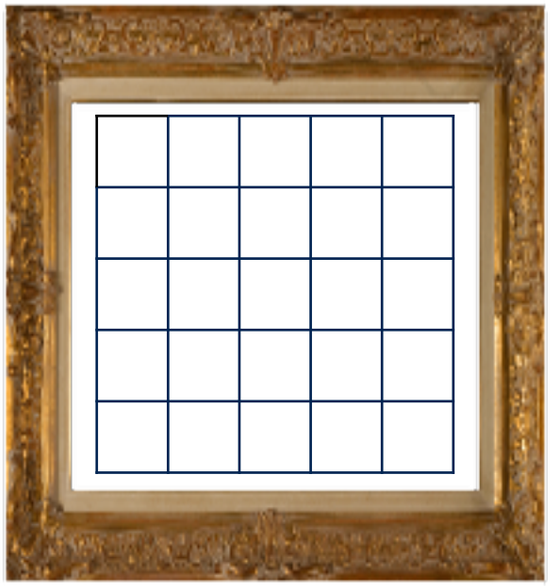

Foto 2

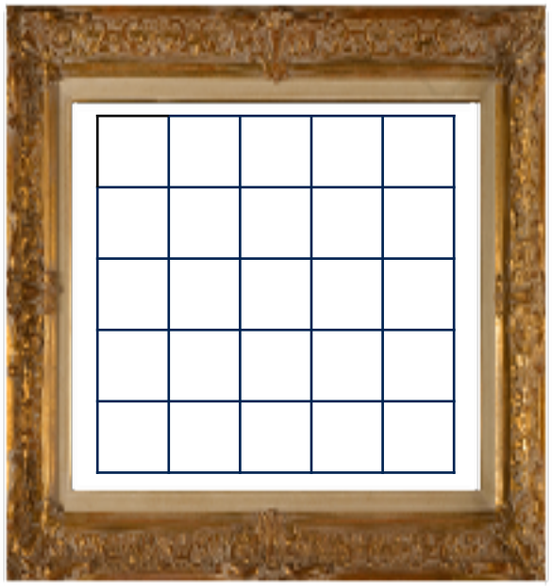

Foto 3

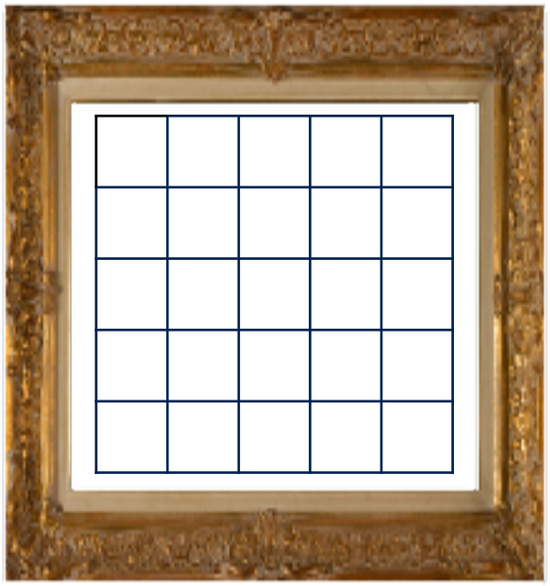

Foto 4

© Stefaan D'Hondt PBD-GO!

Bouw dit blokkenbouwsel en teken de zijaanzichten.

Je ziet het bouwsel in bovenaanzicht. De getallen geven het aantal verdiepingen aan.

Uitdaging! Kan je het ook zonder eerst te bouwen?

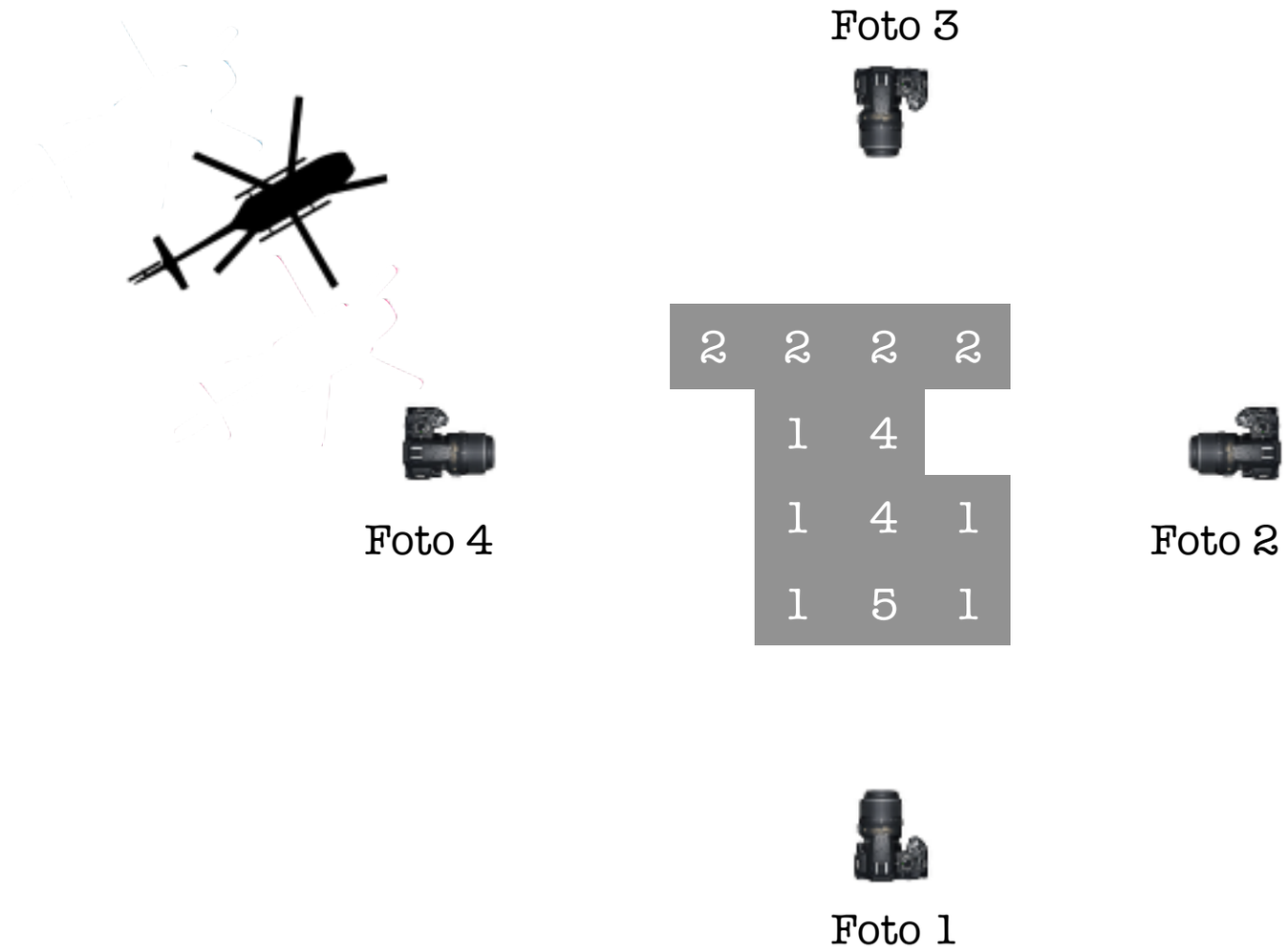

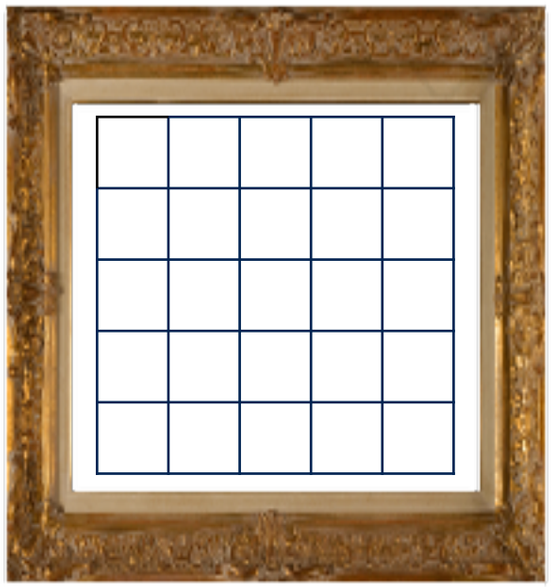

Foto 1

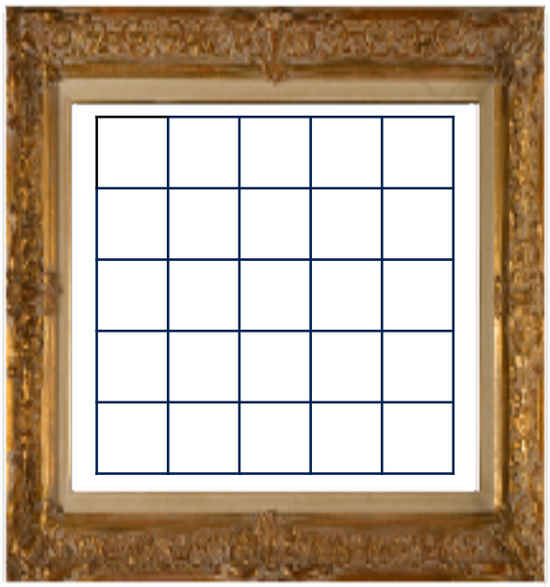

Foto 2

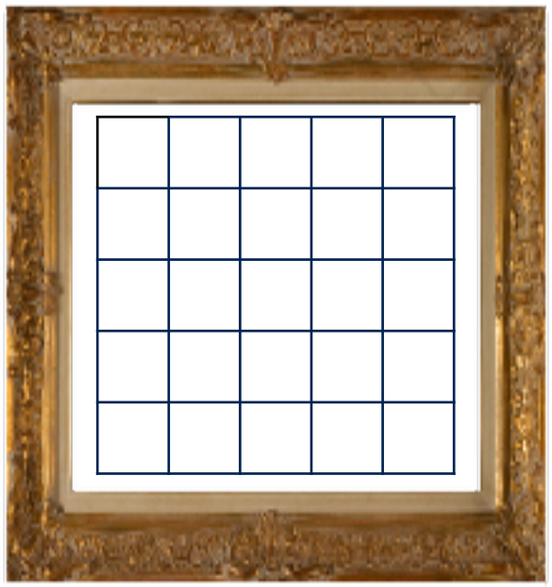

Foto 3

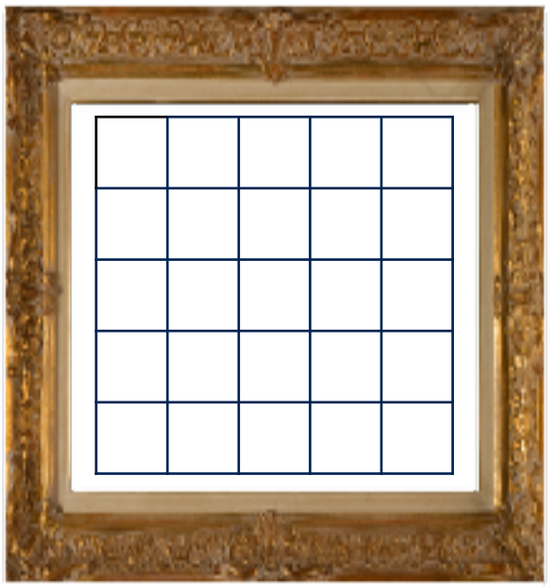

Foto 4

© Stefaan D'Hondt PBD-GO!

Bouw dit blokkenbouwsel en teken de zijaanzichten.

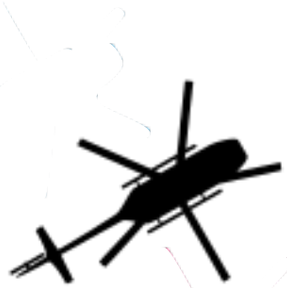

Je ziet het bouwsel in bovenaanzicht. De getallen geven het aantal verdiepingen aan.

Uitdaging! Kan je het ook zonder eerst te bouwen?

Foto 3

Foto 4

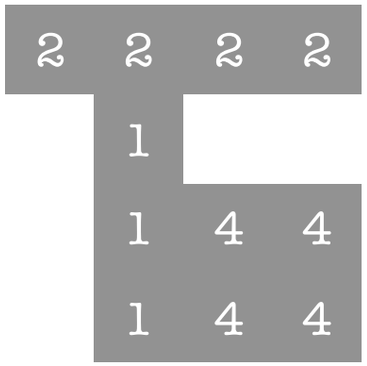

Foto 2

Foto 1

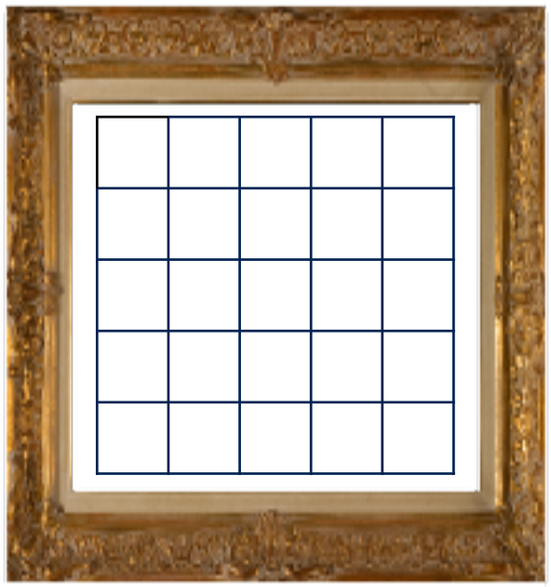

Foto 1

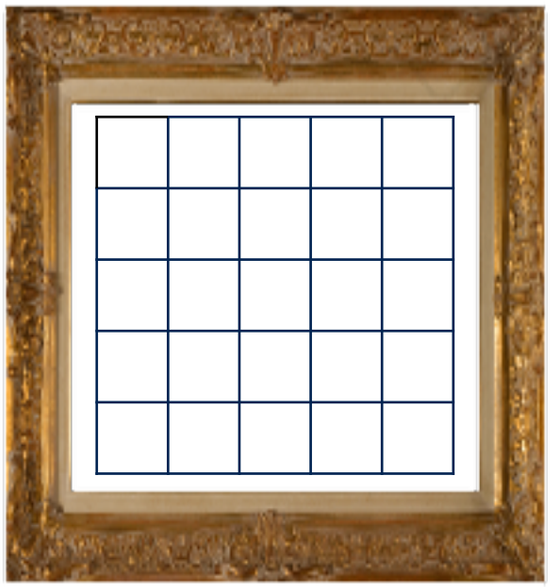

Foto 2

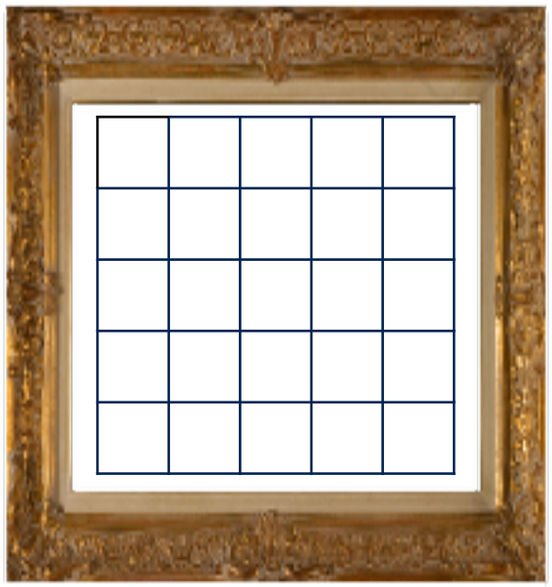

Foto 3

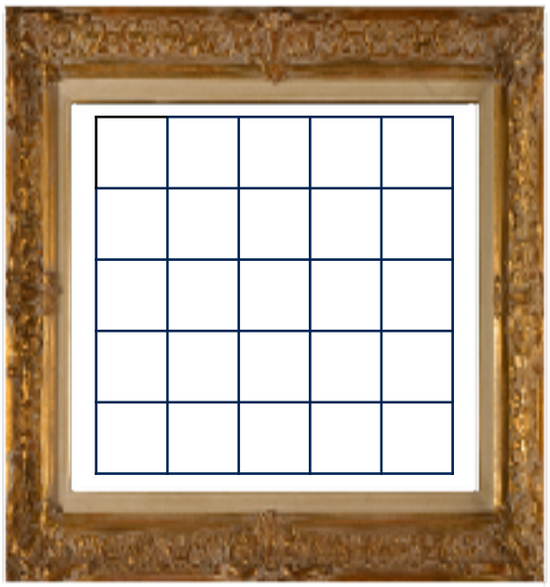

Foto 4

© Stefaan D'Hondt PBD-GO!

Bouw dit blokkenbouwsel en teken de zijaanzichten.

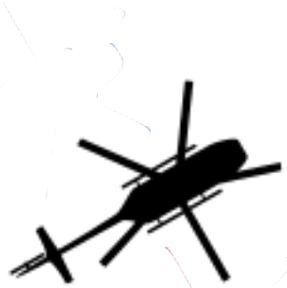

Je ziet het bouwsel in bovenaanzicht. De getallen geven het aantal verdiepingen aan.

Uitdaging! Kan je het ook zonder eerst te bouwen?

Foto 3

Foto 4

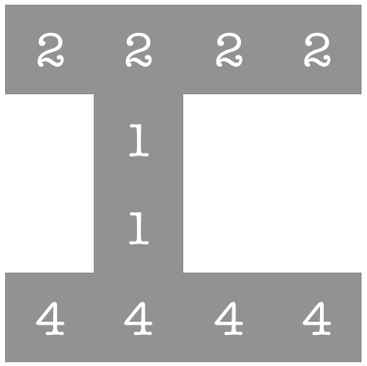

Foto 2

Foto 1

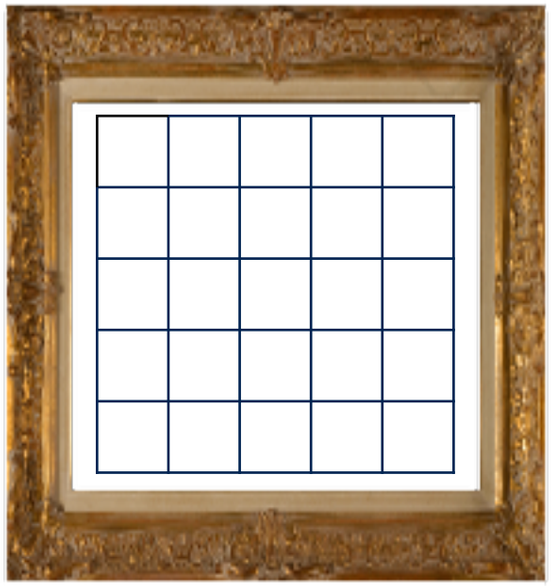

Foto 1

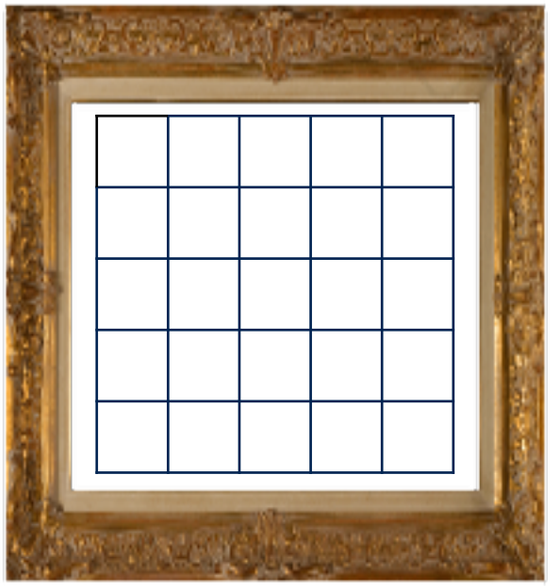

Foto 2

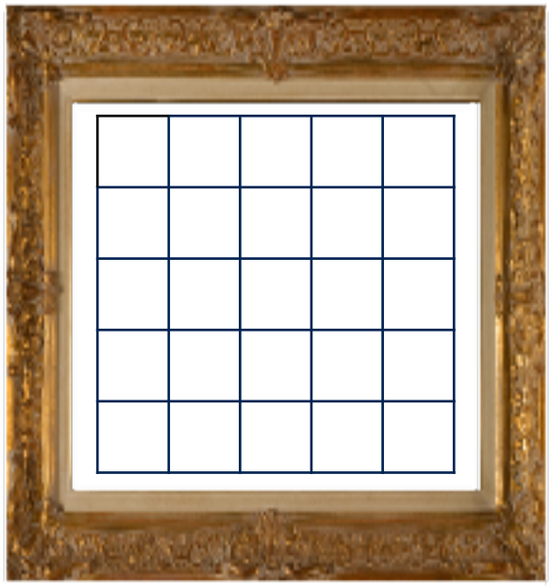

Foto 3

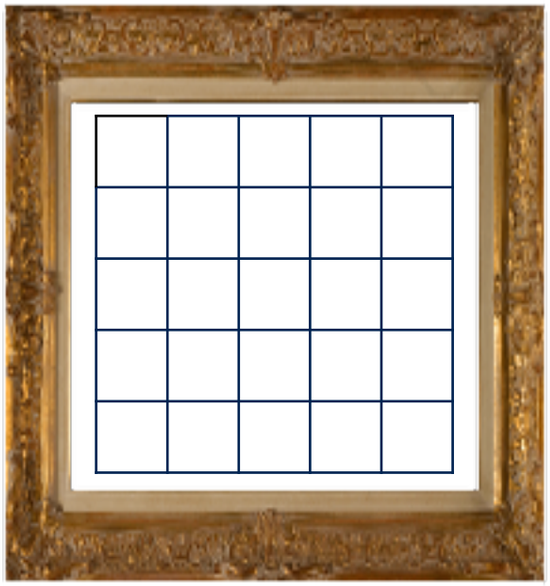

Foto 4

© Stefaan D'Hondt PBD-GO!

Bouw dit blokkenbouwsel en teken de zijaanzichten.

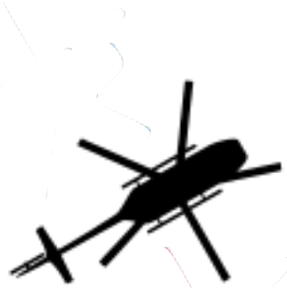

Je ziet het bouwsel in bovenaanzicht. De getallen geven het aantal verdiepingen aan.

Uitdaging! Kan je het ook zonder eerst te bouwen?

Foto 3

Foto 4

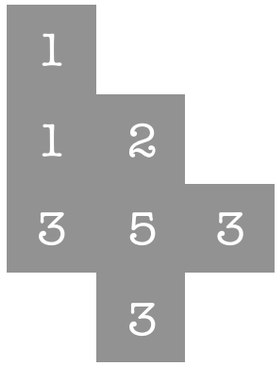

Foto 2

Foto 1

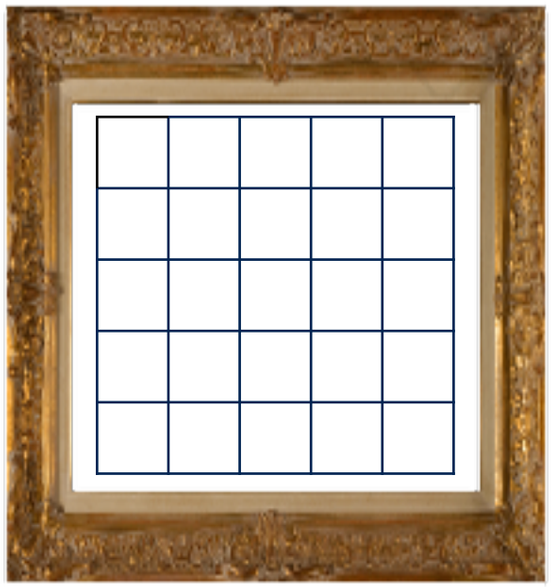

Foto 1

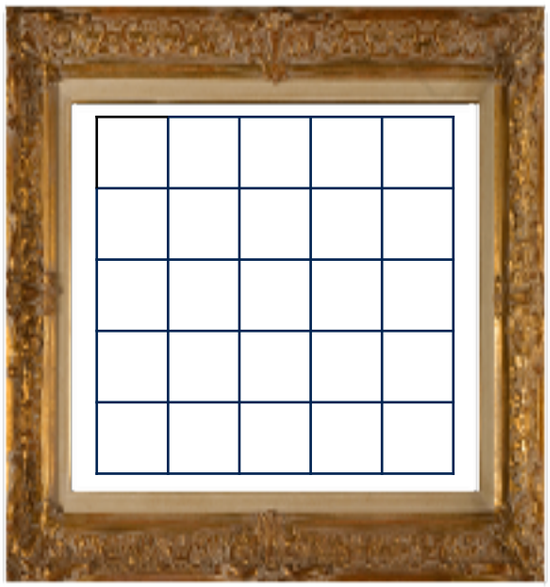

Foto 2

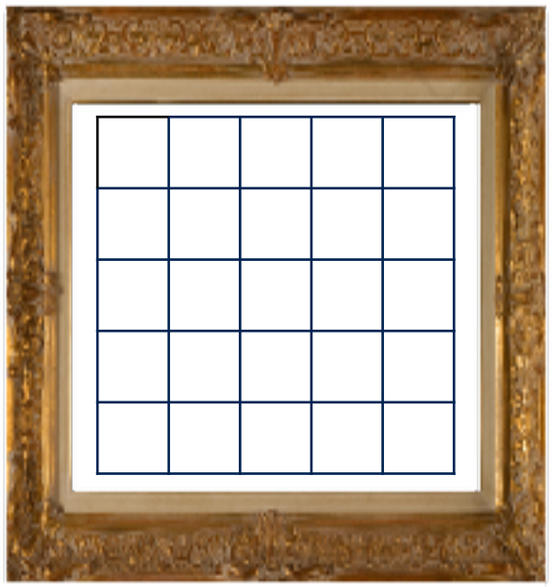

Foto 3

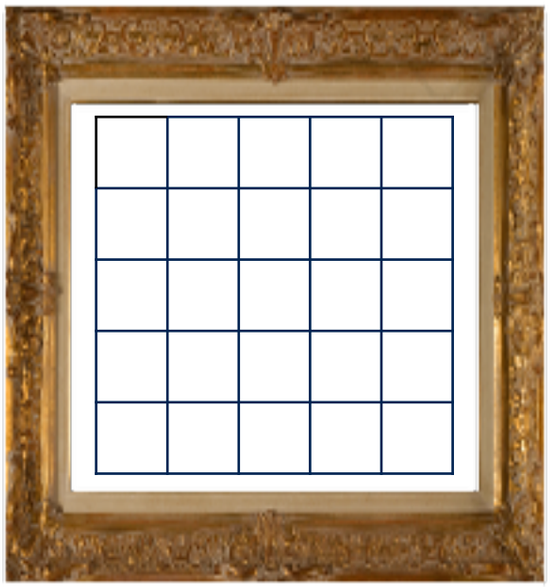

Foto 4

© Stefaan D'Hondt PBD-GO!

Bouw dit blokkenbouwsel en teken de zijaanzichten.

Je ziet het bouwsel in bovenaanzicht. De getallen geven het aantal verdiepingen aan.

Uitdaging! Kan je het ook zonder eerst te bouwen?

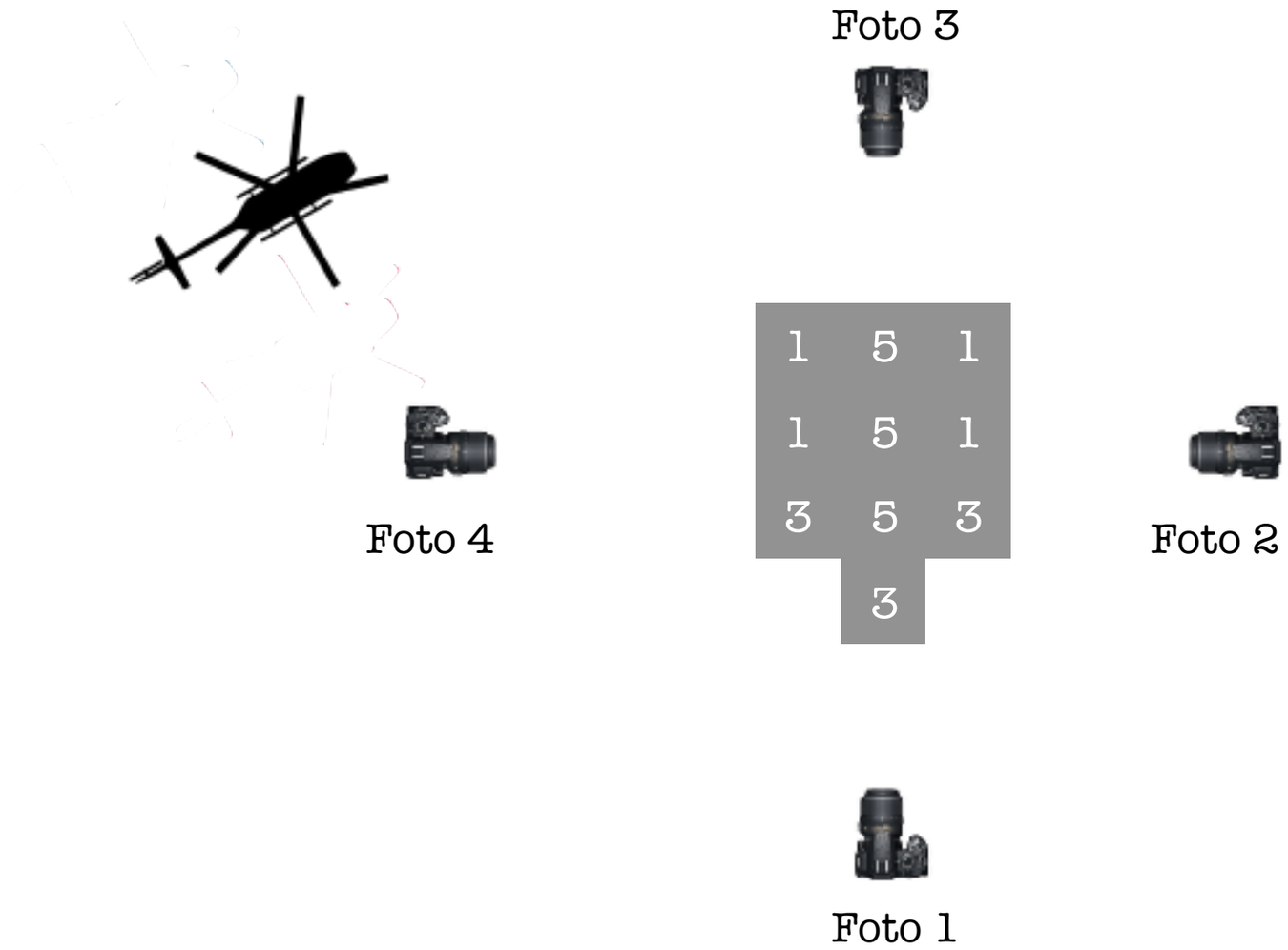

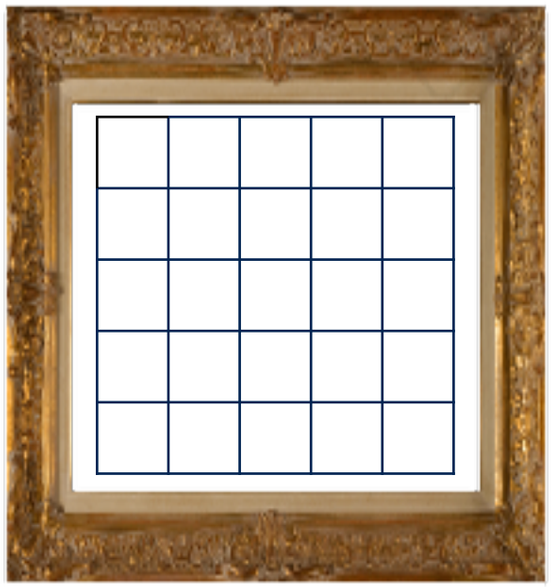

Foto 1

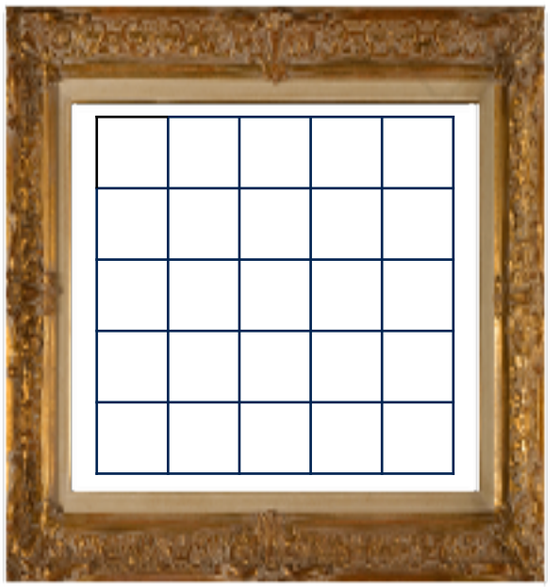

Foto 2

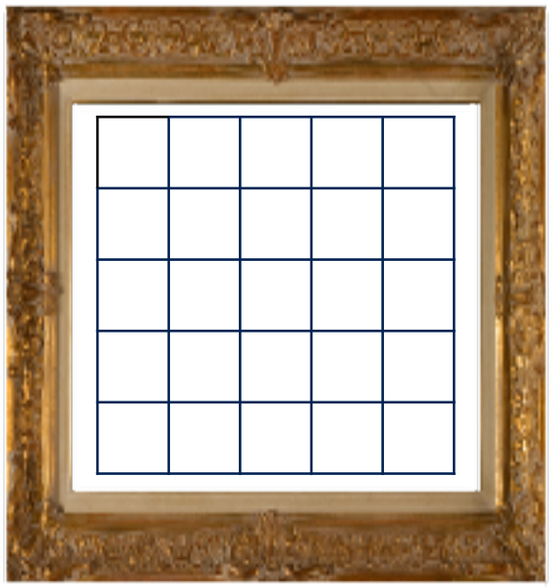

Foto 3

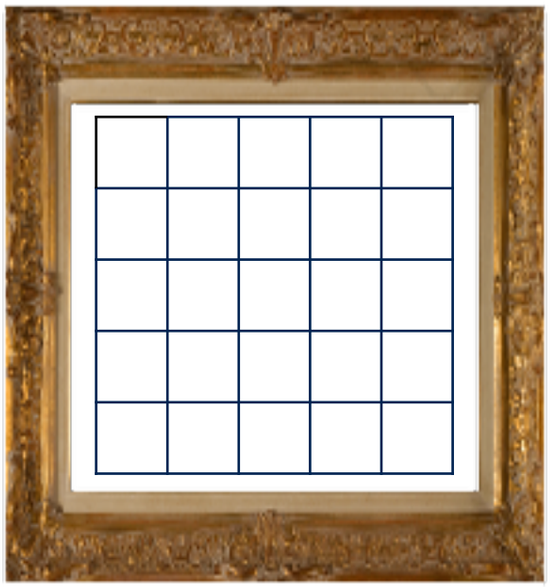

Foto 4

© Stefaan D'Hondt PBD-GO!

Bedenk je eigen blokkenbouwsel en teken de zijaanzichten.

Je ziet het bouwsel in bovenaanzicht. Met getallen geef je het aantal verdiepingen aan.

Uitdaging! Kan je het ook zonder eerst te bouwen?

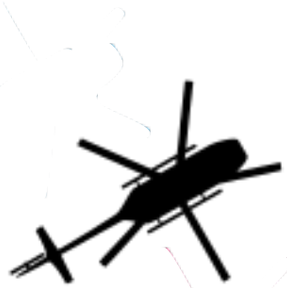

Foto 3

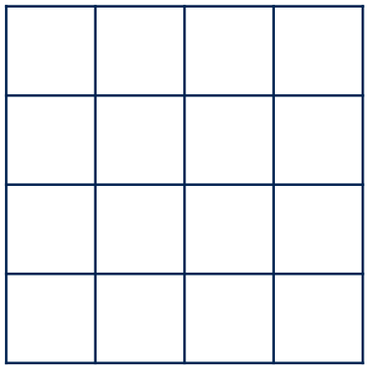

Foto 4

Foto 2

Foto 1

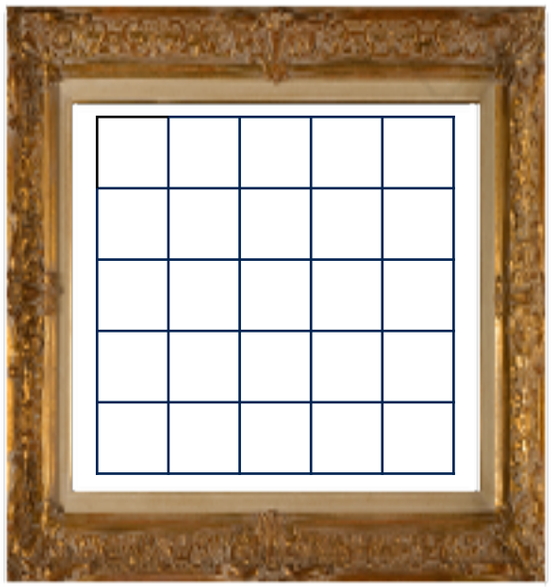

Foto 1

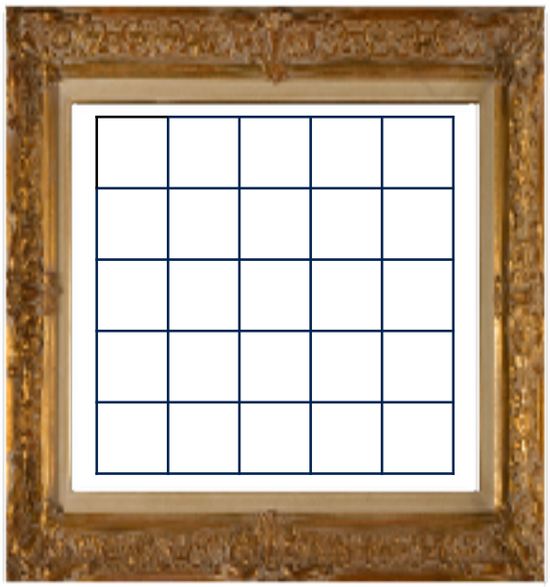

Foto 2

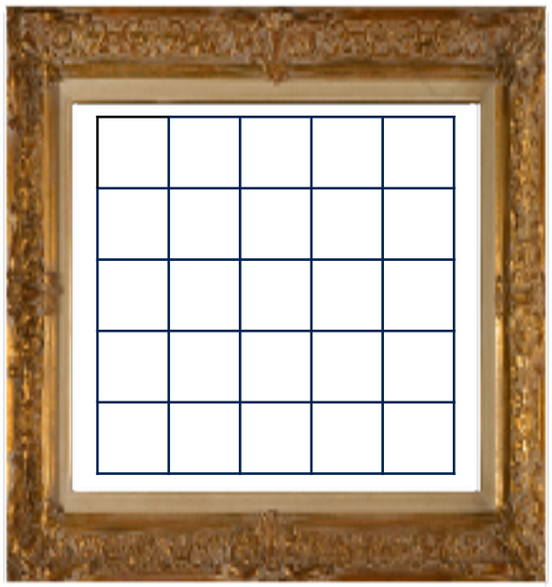

Foto 3

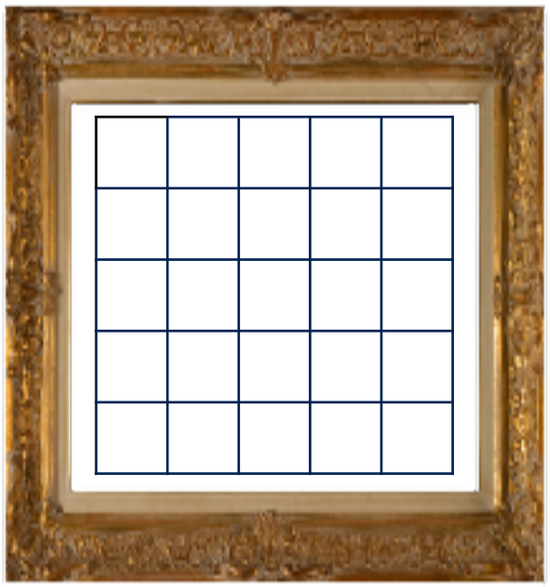

Foto 4

© Stefaan D'Hondt PBD-GO!